نام : .....

نام خانوادگی : .....

کلاس : .....

به نام خدا

کاربرگ هفتگی

پایه‌ی چهارم دبستان

مهرماه ۱

ریاضی: یادآوری سوم

۱-

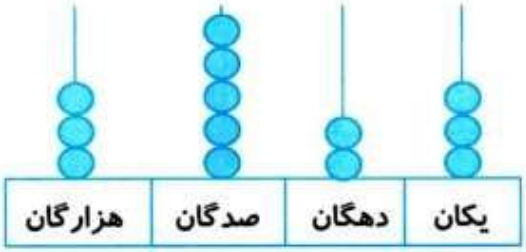

با توجّه به چرتکه‌ی مقابل، به سؤال‌ها پاسخ دهید.

الف) با رقم: .....

ب) با حروف: .....

ج) ارزش مکانی کدام رقم بیش‌تر است؟.....

۲- الگوهای زیر را ادامه دهید.

عددها ۲ تا ۲ تا زیاد می‌شوند.

.....

۲ ۴ ۶ ◯ ◯ ◯

۳ ۴ ۶ ۹ ◯ ◯

۳- حاصل ضرب و تقسیم‌های زیر را به دست آورید.

۲۰×۴۰ = ۷×۵ =

۸۰×۱۲ = ۹×۶ =

۱۸÷۳ = ۲×۳×۴ =

۲۸
× ۹

۴۸ | ۷

۴- جدول را کامل کنید.

.....	مثلّث متساوی الاضلاع	.....	استوانه

۵- $\frac{۲}{۵}$ شکل مقابل را رنگ کنید.

۶-

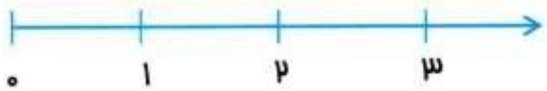

$\frac{۱}{۳}$ واحد مانده به عدد ۲ را روی محور نشان دهید.

کانال تخصصی چهارم ابتدایی @MoallemYarIR4

۷-

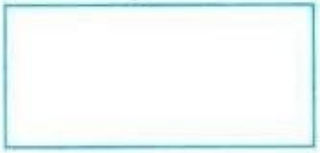

یک مزرعه‌دار می‌خواهد دور باغ مستطیل شکل خود را ۲ ردیف سیم خاردار بکشد. او به چند متر سیم خاردار نیاز دارد؟

۸-

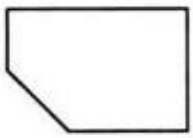

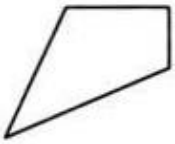

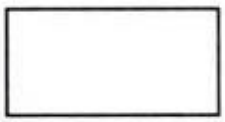

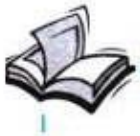

زاویه‌های راست را با رنگ قرمز نشان دهید.

انتظارات آموزشی (خودسنجی):

من در پاسخ دادن به سؤال‌های ..... مشکل داشتم و باید آن‌ها را تمرین کنم.

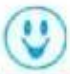
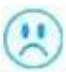
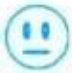

کانال تخصصی چهارم ابتدایی @MoallemYarIR4